## I.- IDENTIFICACIÓN DE LA PRESENTACIÓN N° 016 -018 /2022

| | |
|---|---|
| ASIGNATURA | MATEMÁTICAS |
| PROFESOR | HEYDY MORALES |
| CURSO | 1° BÁSICO |
| SEMESTRE | PRIMERO |

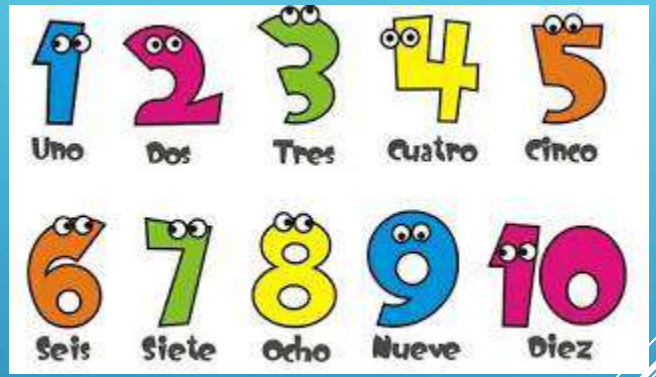


## II.- GESTIÓN CURRICULAR

| | | | |
|---|---|---|---|
| OBJETIVO | Contar números del 0 al 100 de 1 en 1, de 2 en 2, de 5 en 5 y de 10 en 10, hacia adelante y hacia atrás, empezando por cualquier número menor que 100. | | |
| CONTENIDO | NÚMEROS | | |
| NÚMERO DE CLASE | 016/018 – 2022 | FECHA | SEMANA DEL 04 AL 08 DE ABRIL |
| ACTIVIDAD PRÁCTICA | TOMO 1 ASTORECA MATEMÁTICA | | |
| MATERIAL | CUADERNO – LÁPIZ – COLORES – OBJETOS VARIOS | | |

SAN FERNANDO
CENTRO EDUCACIONAL

# HABILIDAD: CONOCER

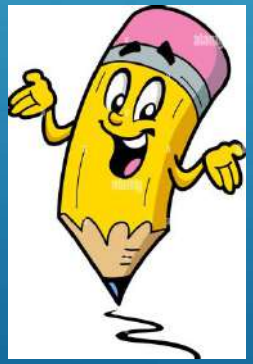

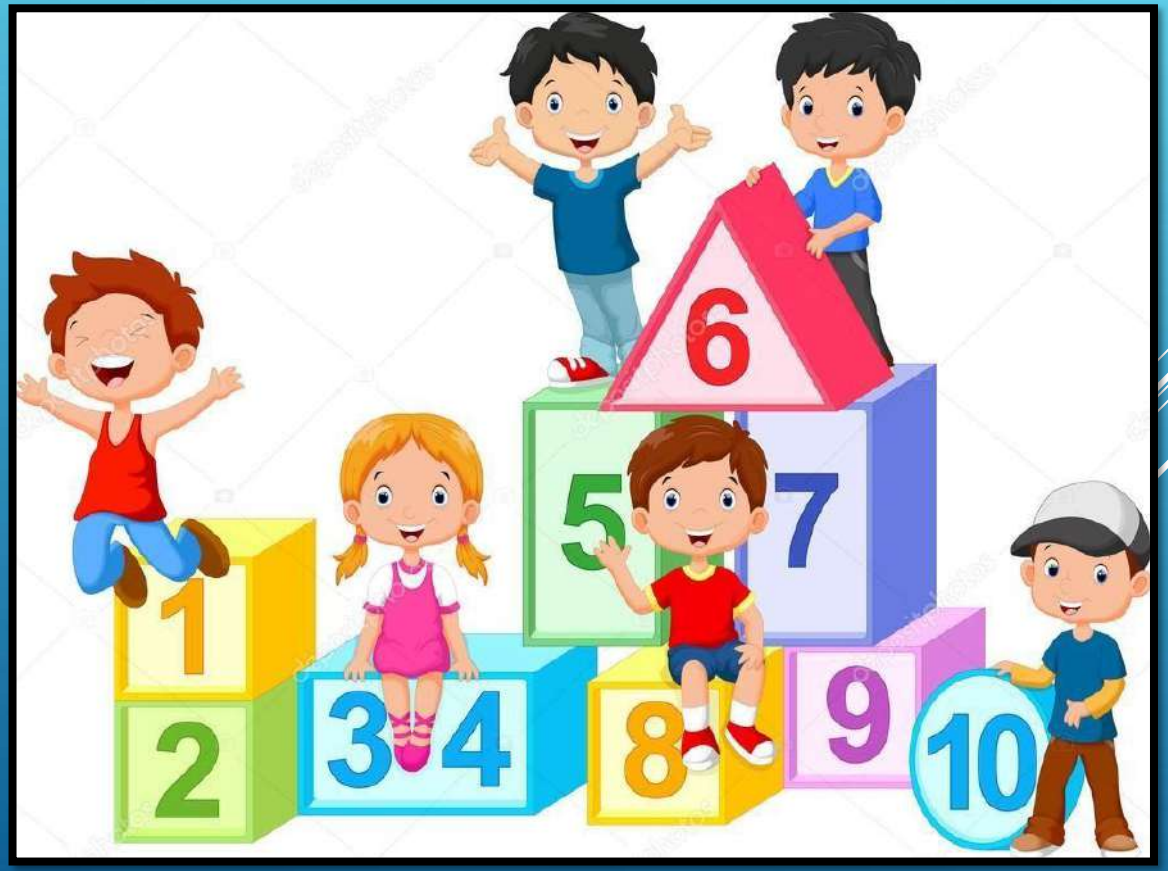

SAN FERNANDO
CENTRO EDUCACIONAL

# HABILIDAD: APLICAR

**REALIZAMOS EN CUADERNO DE MATEMÁTICAS**

Completa las secuencias

| | | | | | |
|---|---|---|---|---|---|
| 1 | 2 | | 6 | 7 | |
| 8 | 9 | | 0 | 1 | |
| 5 | | 7 | | 3 | 4 |

SAN FERNANDO
CENTRO EDUCACIONAL

# HABILIDAD: APLICAR

**REALIZAMOS EN CUADERNO DE MATEMÁTICAS**

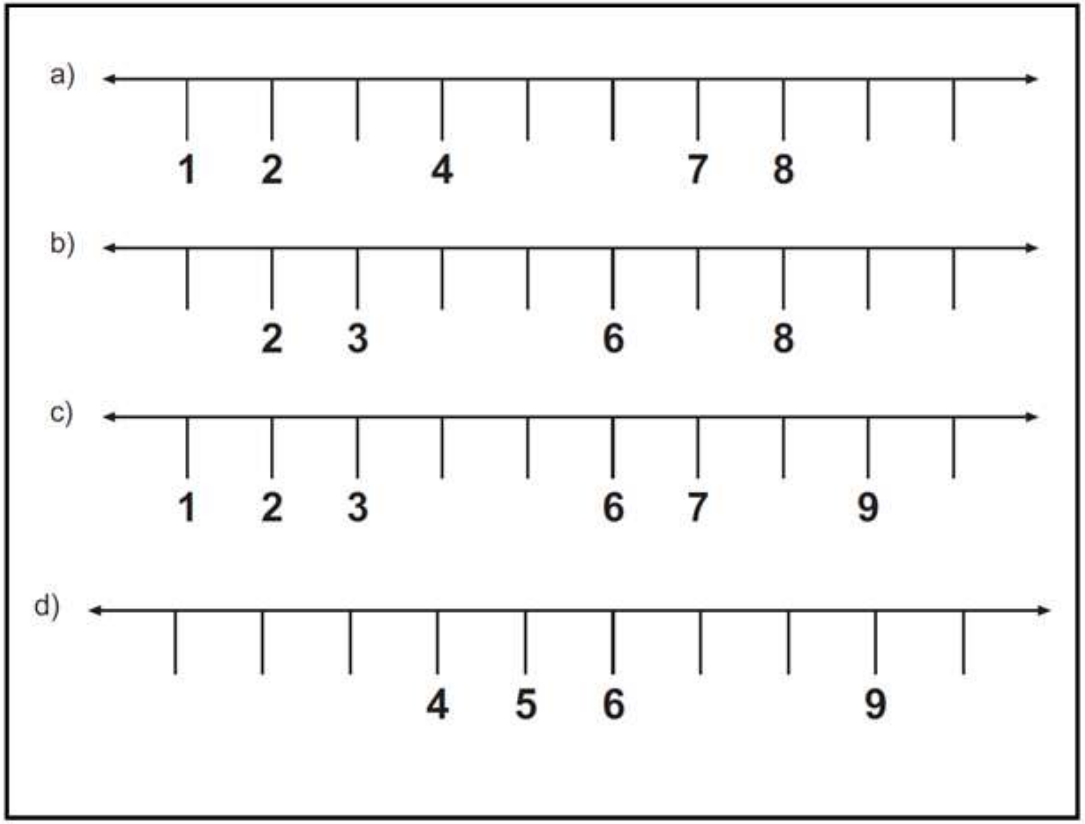

Completa las rectas numéricas

SAN FERNANDO
CENTRO EDUCACIONAL

# HABILIDAD: APLICAR

## CONTEMOS JUNTOS

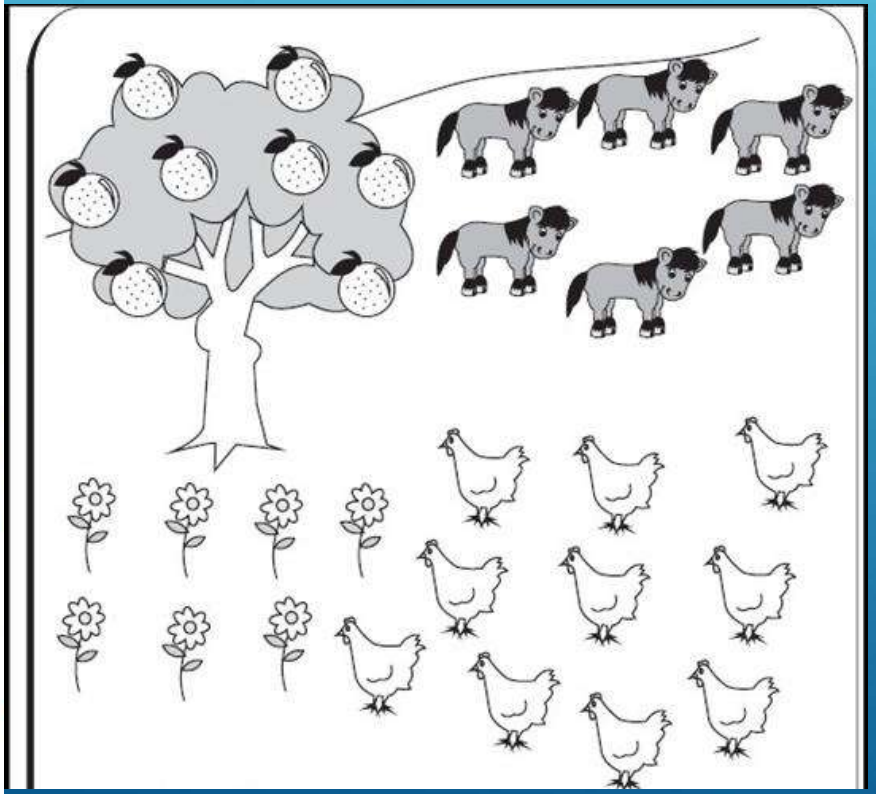

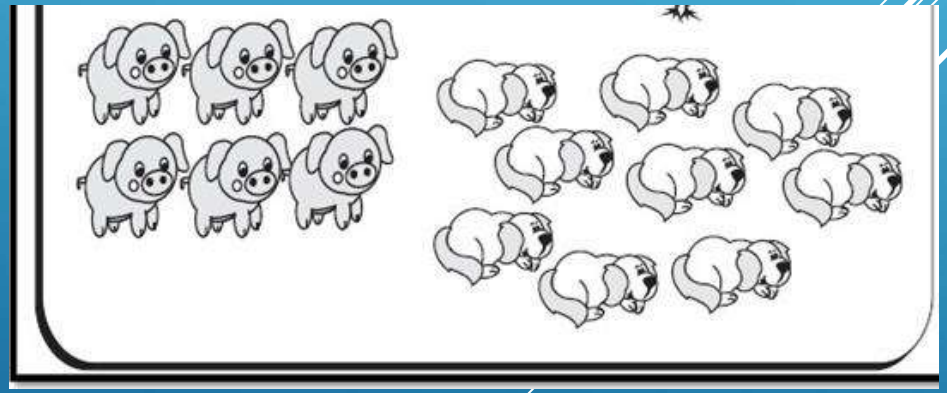

Vamos a trabajar con los números del 6 al 9

SAN FERNANDO
CENTRO EDUCACIONAL

# HABILIDAD: APLICAR

## CONTEMOS JUNTOS

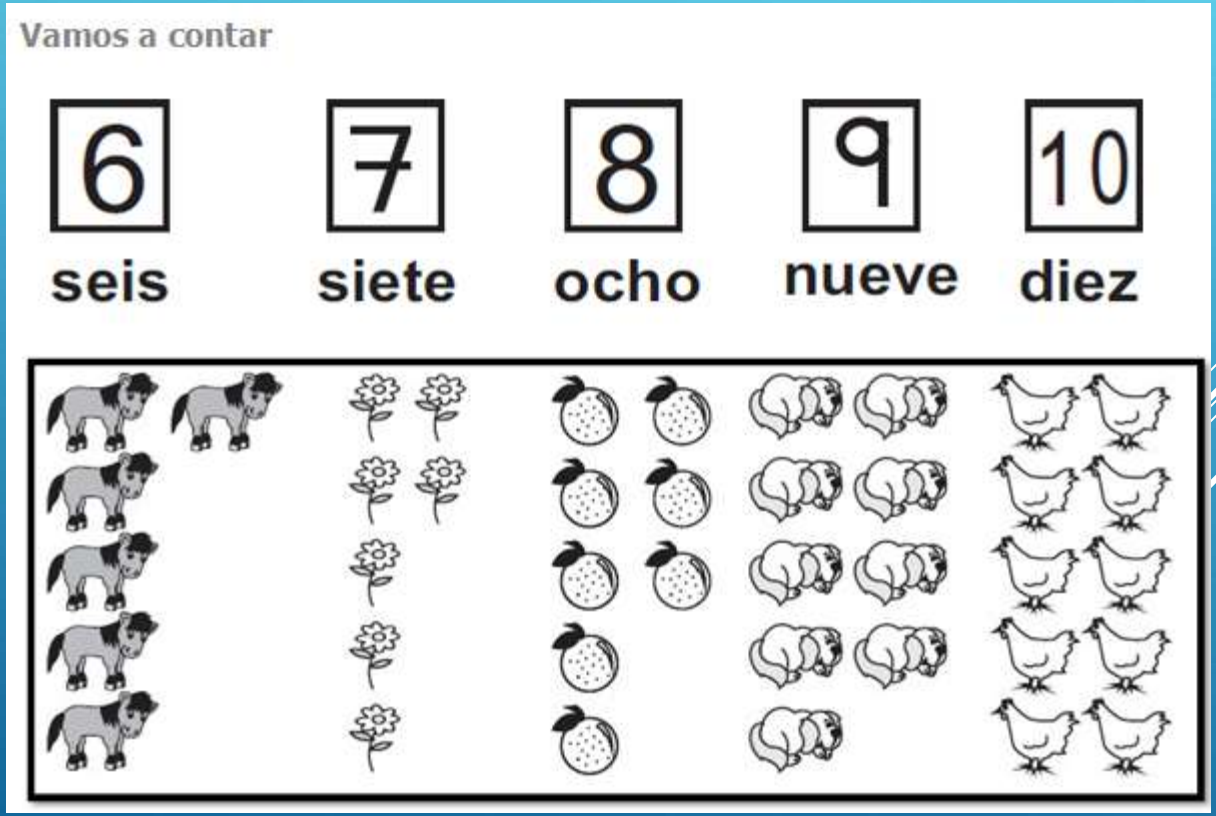

SAN FERNANDO
CENTRO EDUCACIONAL

# REFORZAMOS NÚMEROS

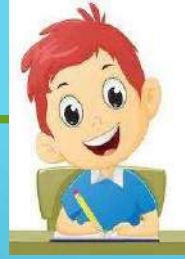

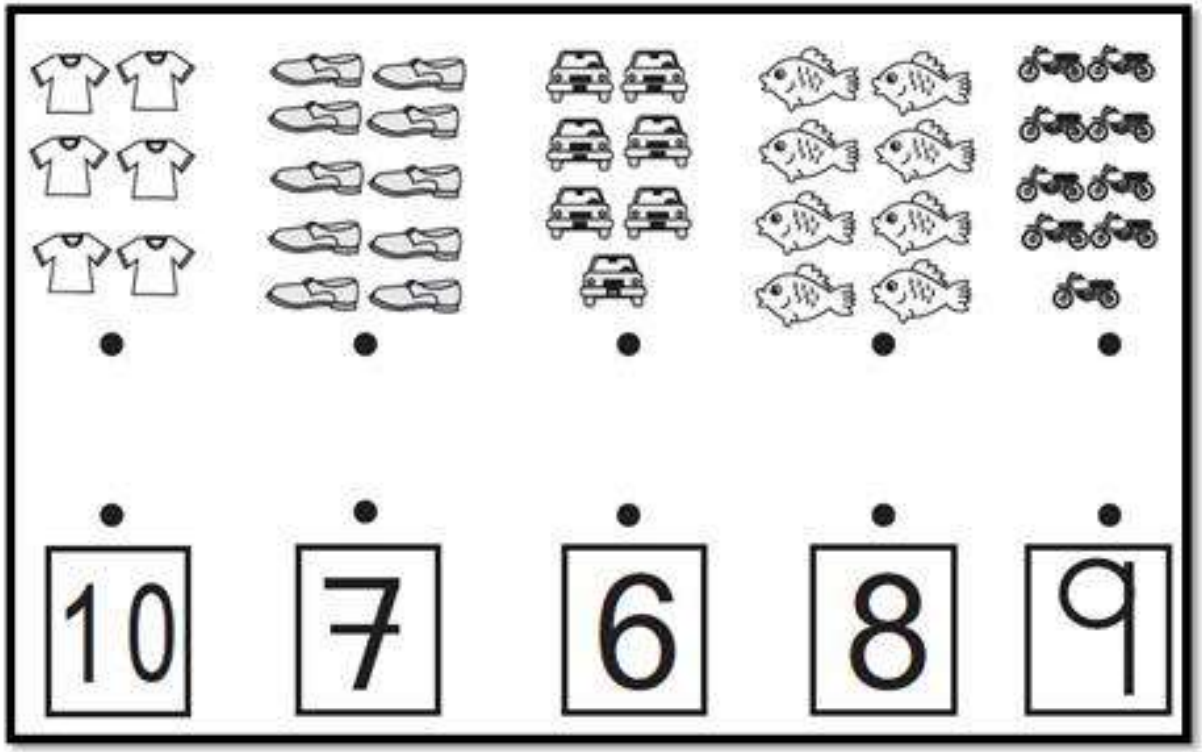

Cuenta y une:

SAN FERNANDO
CENTRO EDUCACIONAL

# HABILIDAD: APLICAR

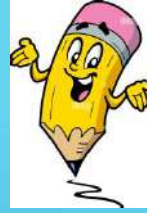

**EN CUADERNO DE MATEMÁTICAS REALIZAMOS:**

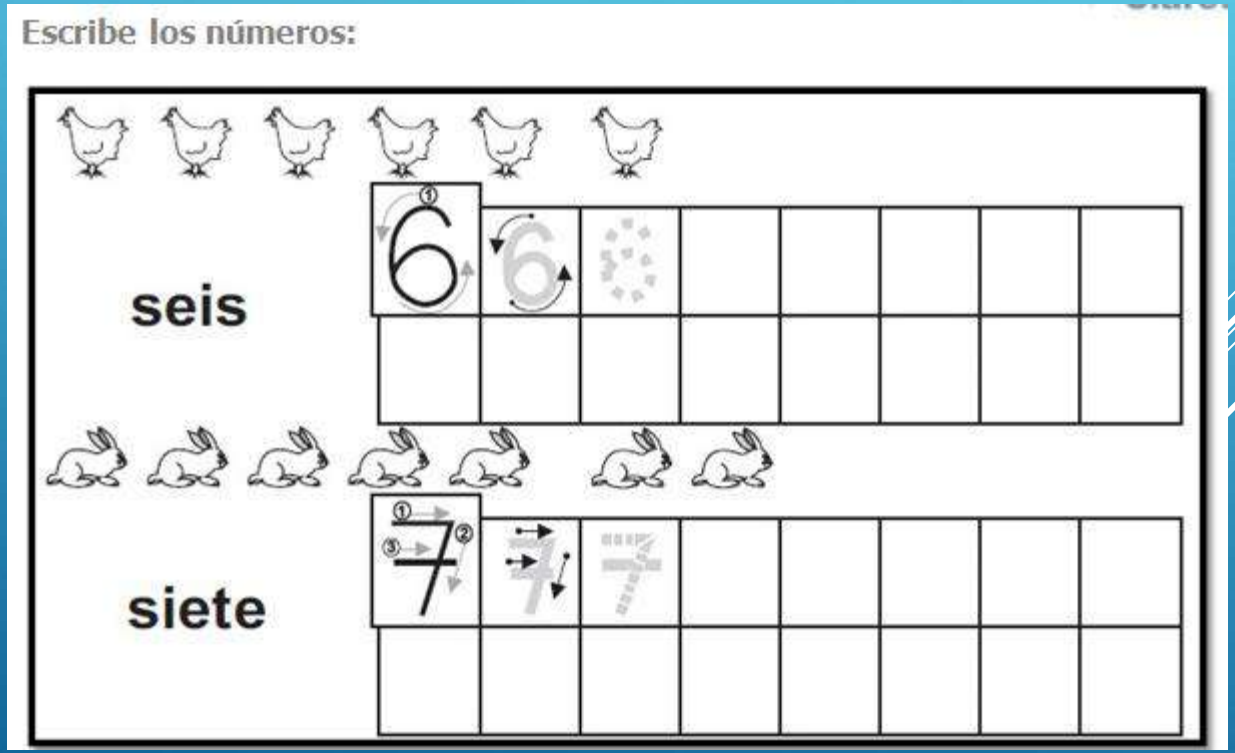

SAN FERNANDO
CENTRO EDUCACIONAL

# HABILIDAD: APLICAR

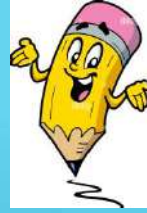

**EN CUADERNO DE MATEMÁTICAS REALIZAMOS:**

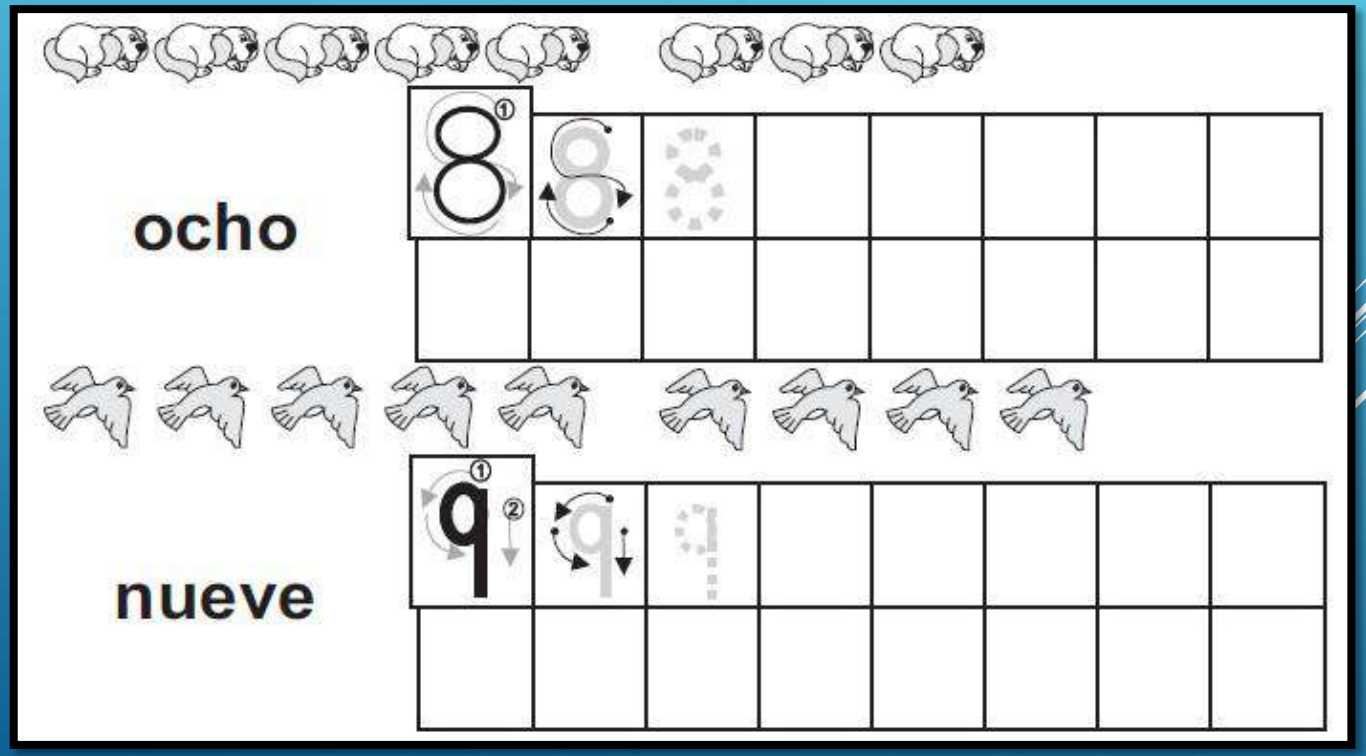

SAN FERNANDO
CENTRO EDUCACIONAL

# HABILIDAD: APLICAR

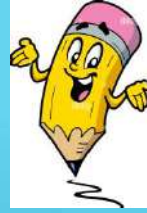

**EN CUADERNO DE MATEMÁTICAS REALIZAMOS:**

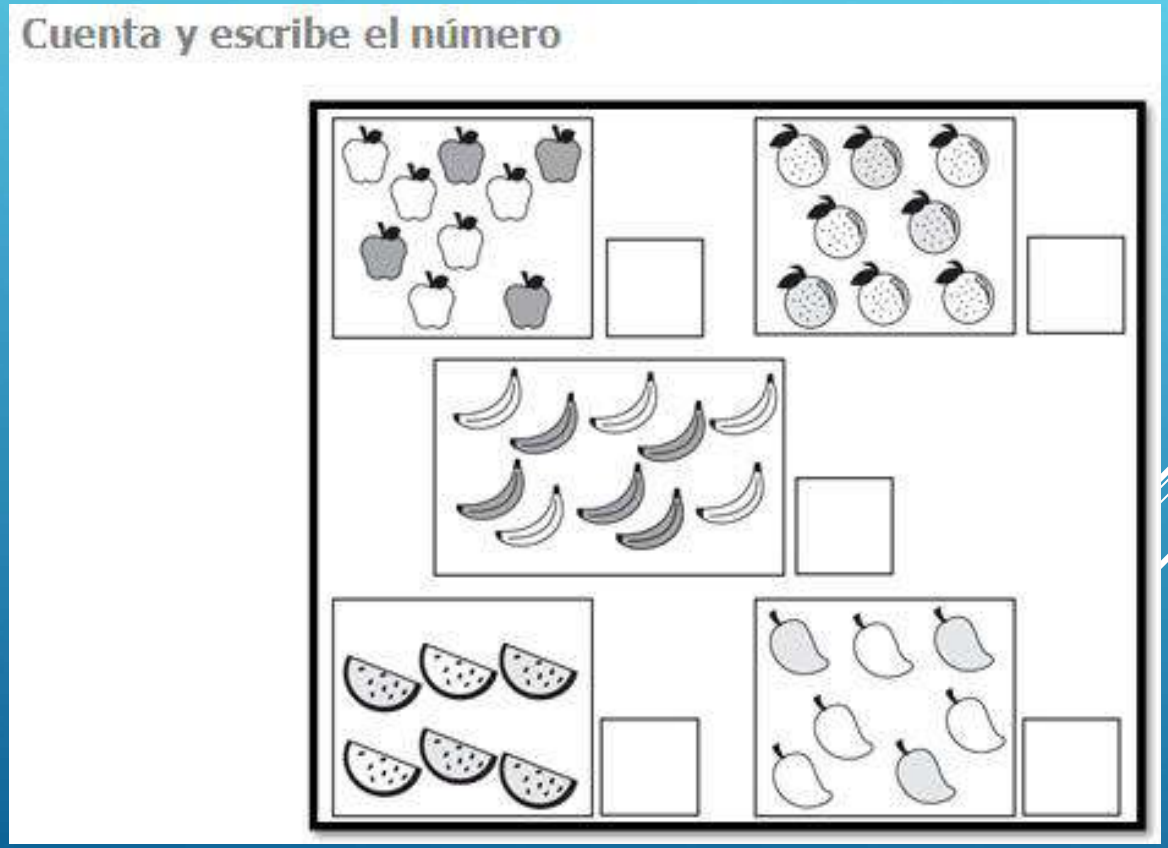

SAN FERNANDO
CENTRO EDUCACIONAL

# HABILIDAD: APLICAR

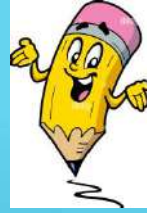

**EN CUADERNO DE MATEMÁTICAS REALIZAMOS:**

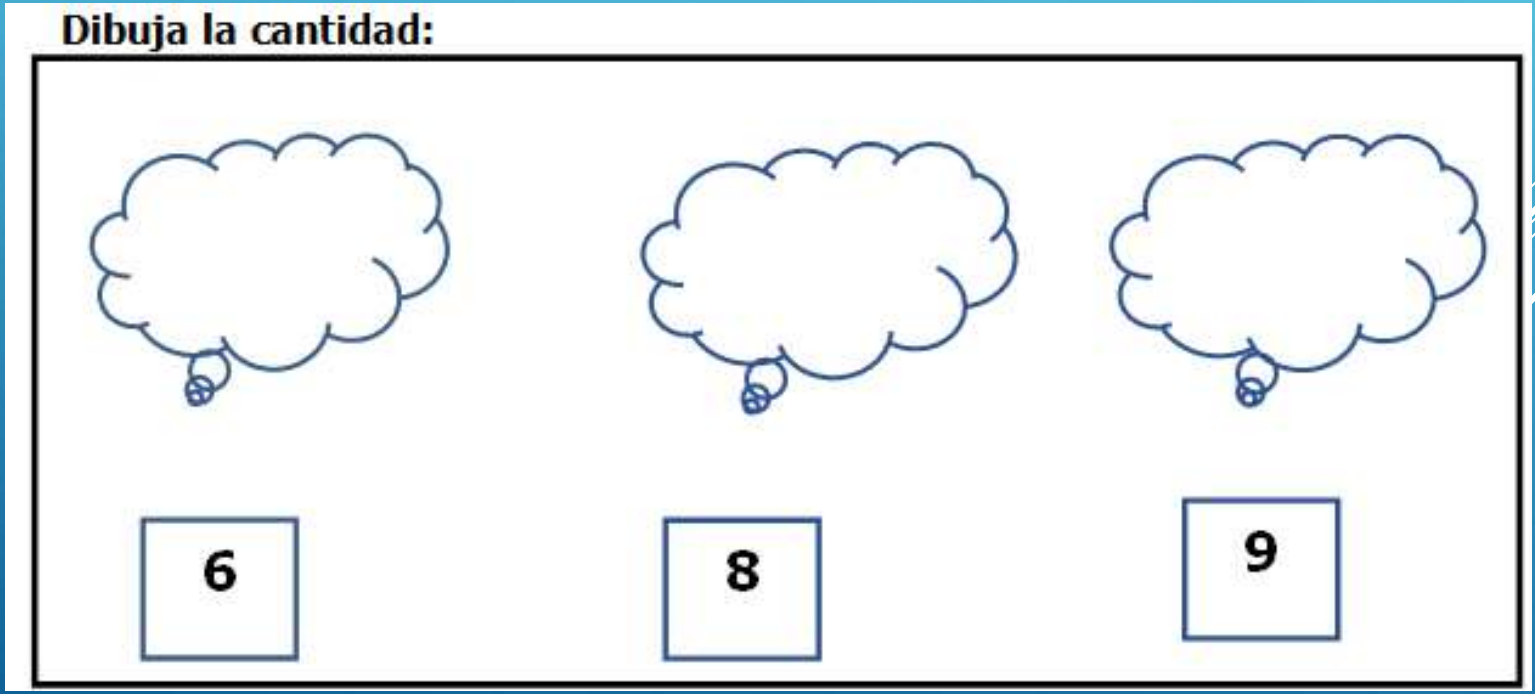

SAN FERNANDO
CENTRO EDUCACIONAL

# HABILIDAD: APLICAR

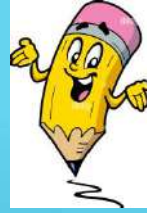

**EN CUADERNO DE MATEMÁTICAS REALIZAMOS:**

**Marca el número mayor:**

| | | | | |
|---|---|---|---|---|
| a) | 7 | 4 | 8 | 3 |
| b) | 2 | 9 | 1 | 6 |
| c) | 10 | 9 | 8 | 7 |
| d) | 5 | 3 | 2 | 4 |